www.das-bastelteam.de -> Zahlenstrahl mit 4 Werten. Blatt Nr.:64

Im Zahlenbereich bis max. 1000.

Name:	Klasse:	Datum:

Aufgabe 1:

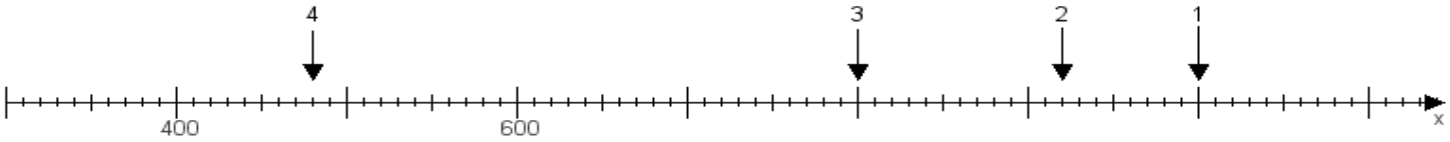

Ermittle die Werte von den Punkten 1 bis 4.

Aufgabe 2:

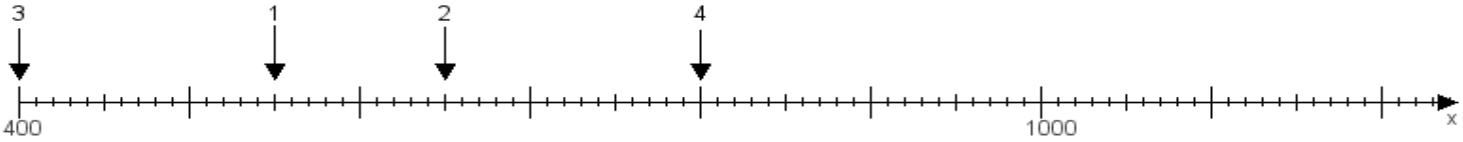

Ermittle die Werte von den Punkten 1 bis 4.

Aufgabe 3:

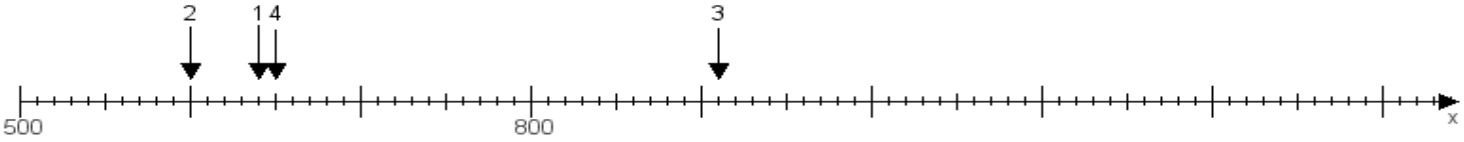

Ermittle die Werte von den Punkten 1 bis 4.

Aufgabe 4:

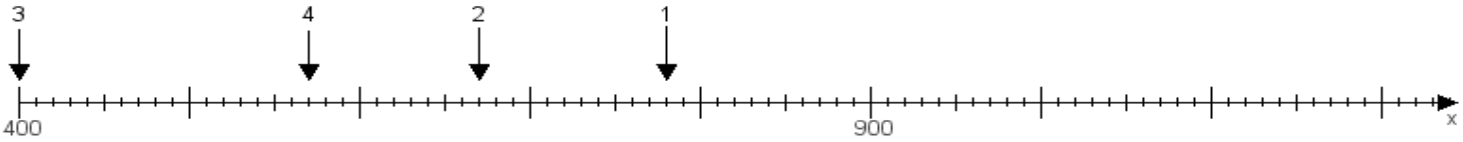

Ermittle die Werte von den Punkten 1 bis 4.

www.bin-dann-weg.de -> Ferienwohnungen und Ferienhäuser.

www.kleinanzeigen-und-annoncen.de -> Kostenlose Kleinanzeigen deutschlandweit.

www.das-bastelteam.de -> Zahlenstrahl mit 4 Punkten. Blatt Nr.:64
Lösungen:

Aufgabe 1: Punkt 1 = 1000, Punkt 2 = 920, Punkt 3 = 800, Punkt 4 = 480,

Aufgabe 2: Punkt 1 = 550, Punkt 2 = 650, Punkt 3 = 400, Punkt 4 = 800,

Aufgabe 3: Punkt 1 = 640, Punkt 2 = 600, Punkt 3 = 910, Punkt 4 = 650,

Aufgabe 4: Punkt 1 = 780, Punkt 2 = 670, Punkt 3 = 400, Punkt 4 = 570,

www.bin-dann-weg.de -> Ferienwohnungen und Ferienhäuser.

www.kleinanzeigen-und-annoncen.de -> Kostenlose Kleinanzeigen deutschlandweit.