www.das-bastelteam.de -> Zahlenstrahl mit 4 Werten. Blatt Nr.:403

Im Zahlenbereich bis max. 1000.

Name:	Klasse:	Datum:

Aufgabe 1:

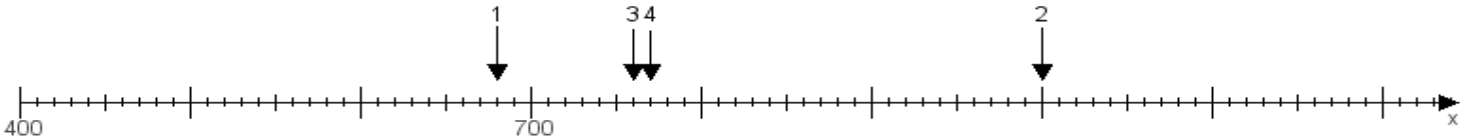

Ermittle die Werte von den Punkten 1 bis 4.

Aufgabe 2:

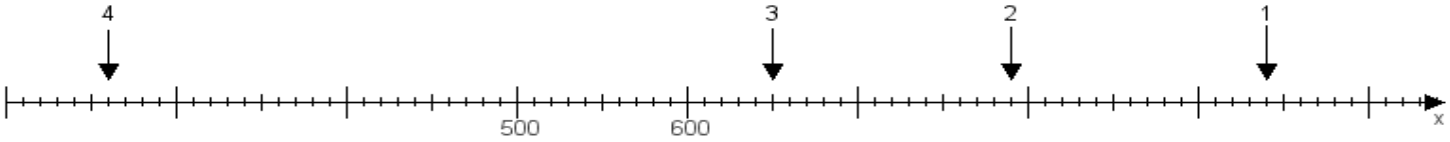

Ermittle die Werte von den Punkten 1 bis 4.

Aufgabe 3:

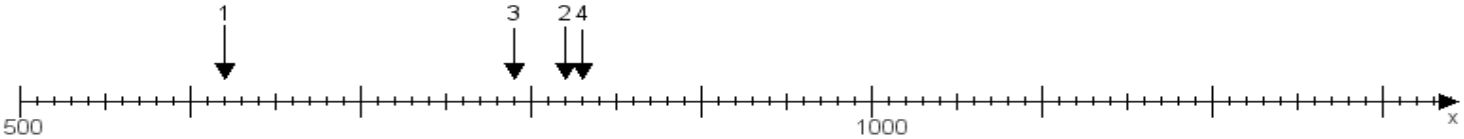

Ermittle die Werte von den Punkten 1 bis 4.

Aufgabe 4:

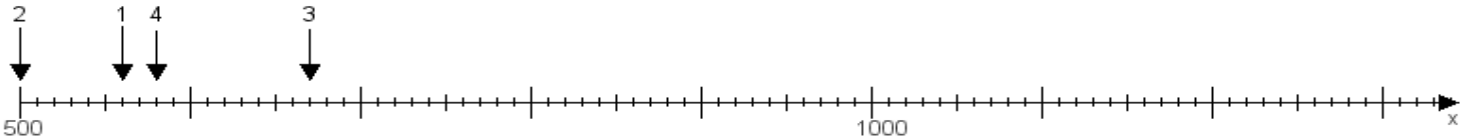

Ermittle die Werte von den Punkten 1 bis 4.

www.bin-dann-weg.de -> Ferienwohnungen und Ferienhäuser.

www.kleinanzeigen-und-annoncen.de -> Kostenlose Kleinanzeigen deutschlandweit.

www.das-bastelteam.de -> Zahlenstrahl mit 4 Punkten. Blatt Nr.:403
Lösungen:

Aufgabe 1: Punkt 1 = 680, Punkt 2 = 1000, Punkt 3 = 760, Punkt 4 = 770,

Aufgabe 2: Punkt 1 = 940, Punkt 2 = 790, Punkt 3 = 650, Punkt 4 = 260,

Aufgabe 3: Punkt 1 = 620, Punkt 2 = 820, Punkt 3 = 790, Punkt 4 = 830,

Aufgabe 4: Punkt 1 = 560, Punkt 2 = 500, Punkt 3 = 670, Punkt 4 = 580,

www.bin-dann-weg.de -> Ferienwohnungen und Ferienhäuser.

www.kleinanzeigen-und-annoncen.de -> Kostenlose Kleinanzeigen deutschlandweit.