Aufgaben rechnen mit Bildern. Der Würfel.
Ergebnisse im Zahlenbereich bis 12.

Name:	Klasse:	Datum:

Aufgabe 1.)

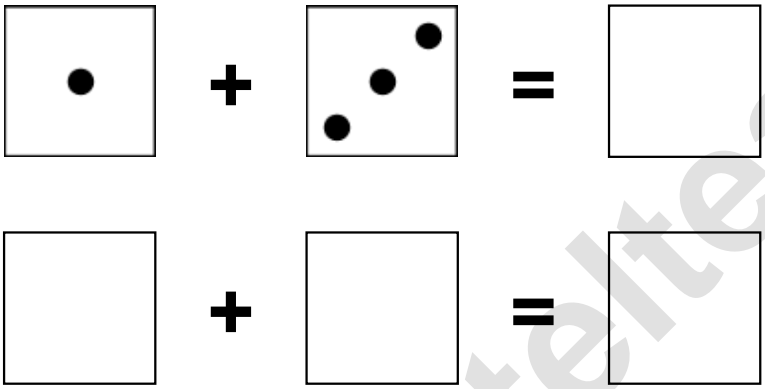

Zähle die Punkte auf den Würfeln und addiere.

Aufgabe 2.)

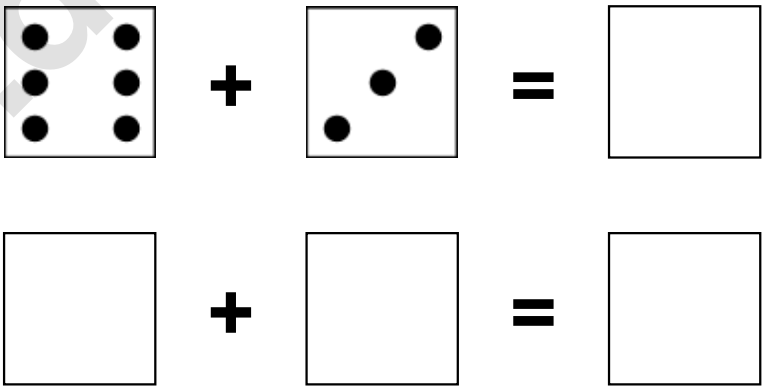

Zähle die Punkte auf den Würfeln und addiere.

www.das-bastelteam.de

www.bin-dann-weg.de -> Ferienwohnungen und Ferienhäuser.
www.kleinanzeigen-und-annoncen.de -> Kostenlose Kleinanzeigen deutschlandweit.

Aufgaben rechnen mit Bildern. Der Würfel.
Ergebnisse im Zahlenbereich bis 12.

Lösungen

Aufgabe 1.)

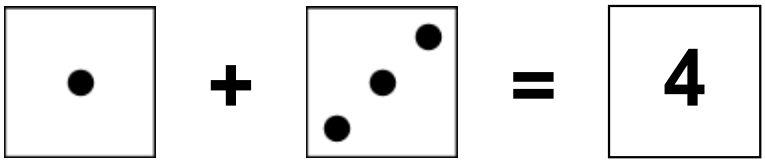

1 + 3 = 4

Aufgabe 2.)

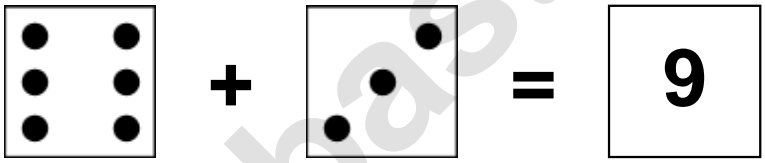

6 + 3 = 9

www.das-bastelteam.de