Übungsaufgaben Addition mit Bildern (Schneemann). Aufgaben nur in den Zahlenbereich von 1 bis 9.

Zähle die Schneemänner zusammen und schreibe die richtige Zahl in das Kästchen!

Name:	**Klasse:**	**Datum:**

Aufgabe 1.

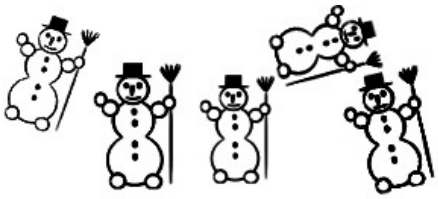

+

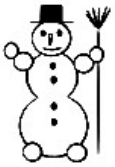

= ☐

Aufgabe 2.

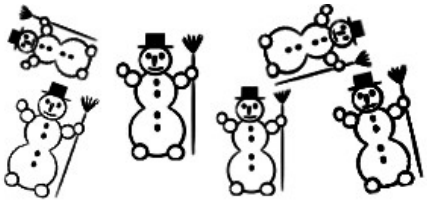

+

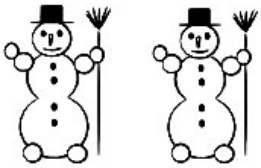

= ☐

Aufgabe 3.

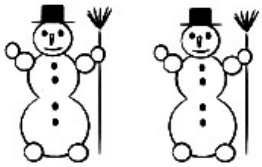

+

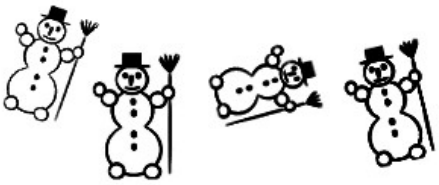

= ☐

Aufgabe 4.

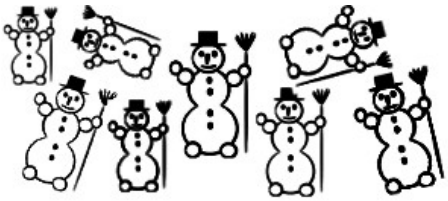

+

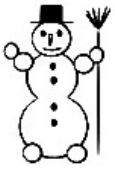

= ☐

Aufgabe 5.

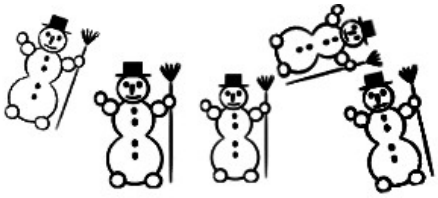

+

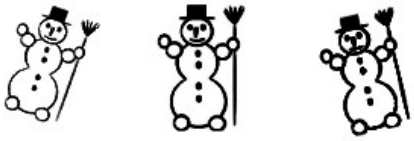

= ☐

www.bin-dann-weg.de -> Ferienwohnungen und Ferienhäuser.

www.kleinanzeigen-und-annoncen.de -> Kostenlose Kleinanzeigen deutschlandweit.

Lösungen:

Aufgabe 1:

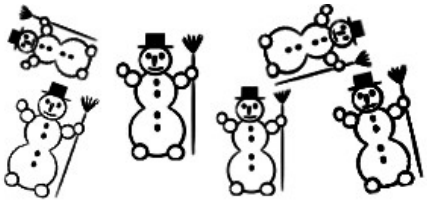

6

Aufgabe 2:

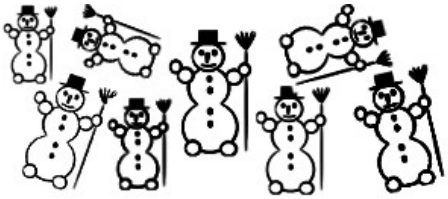

8

Aufgabe 3:

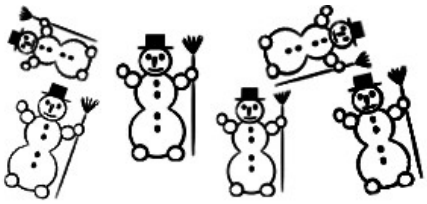

6

Aufgabe 4:

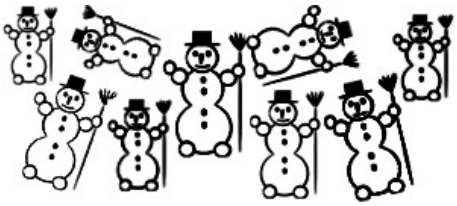

9

Aufgabe 5:

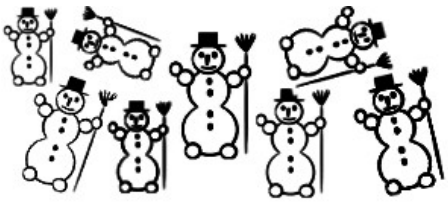

8

www.bin-dann-weg.de -> Ferienwohnungen und Ferienhäuser.
www.kleinanzeigen-und-annoncen.de -> Kostenlose Kleinanzeigen deutschlandweit.