www.das-bastelteam.de -> Übungsaufgaben Rechnen mit Bildern. Blatt Nr.:1

Übungsaufgaben Addition mit Bildern (Schneemann). Aufgaben nur in den Zahlenbereich von 1 bis 9.

Zähle die Schneemänner zusammen und schreibe die richtige Zahl in das Kästchen!

Name:	**Klasse:**	**Datum:**

Aufgabe 1. 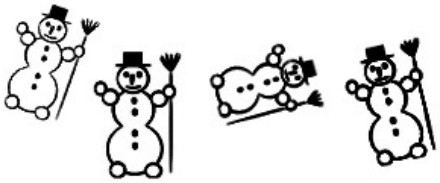 + 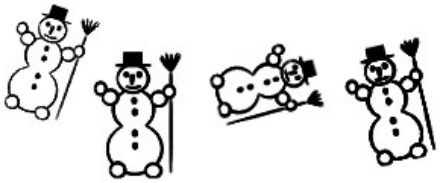 = ☐

Aufgabe 2. 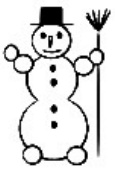 + 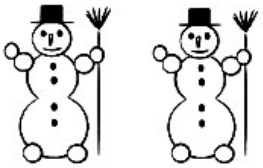 = ☐

Aufgabe 3. 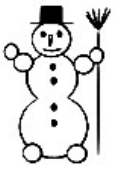 + 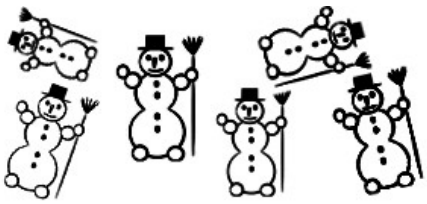 = ☐

Aufgabe 4. 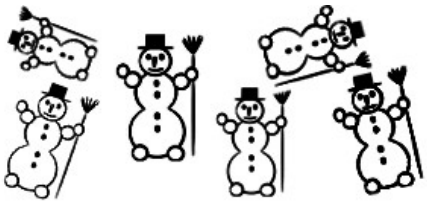 + 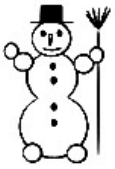 = ☐

Aufgabe 5. 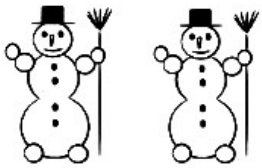 + 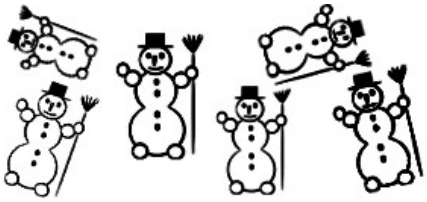 = ☐

www.bin-dann-weg.de -> Ferienwohnungen und Ferienhäuser.

www.kleinanzeigen-und-annoncen.de -> Kostenlose Kleinanzeigen deutschlandweit.

Lösungen:

Aufgabe 1:

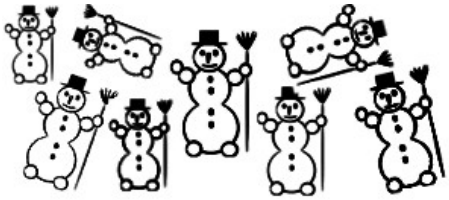

8

Aufgabe 2:

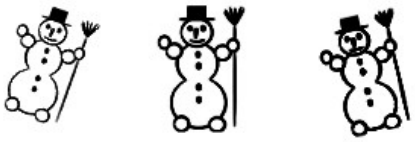

3

Aufgabe 3:

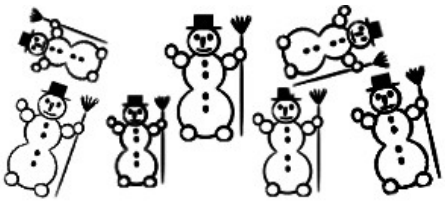

7

Aufgabe 4:

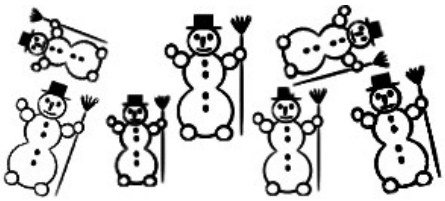

7

Aufgabe 5:

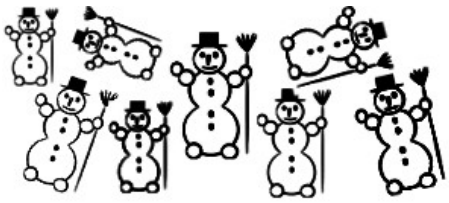

8

www.bin-dann-weg.de -> Ferienwohnungen und Ferienhäuser.

www.kleinanzeigen-und-annoncen.de -> Kostenlose Kleinanzeigen deutschlandweit.